CE2

Nom : .....

Date : .....

- Savoir identifier et tracer des triangles. quelconques, et des triangles rectangles..

Fiche E8

Géométrie

Evaluation

Les triangles rectangles

/20

A	RF	RR	NA

/3 **1** **Complète la légende.**

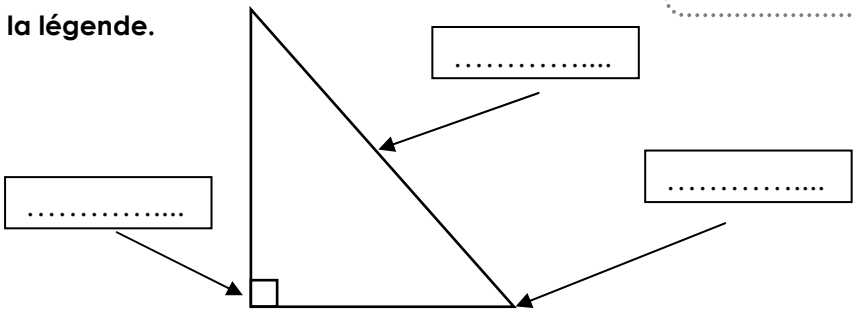

/10 **2** **Colorie les triangles rectangles et marque les angles droits.**

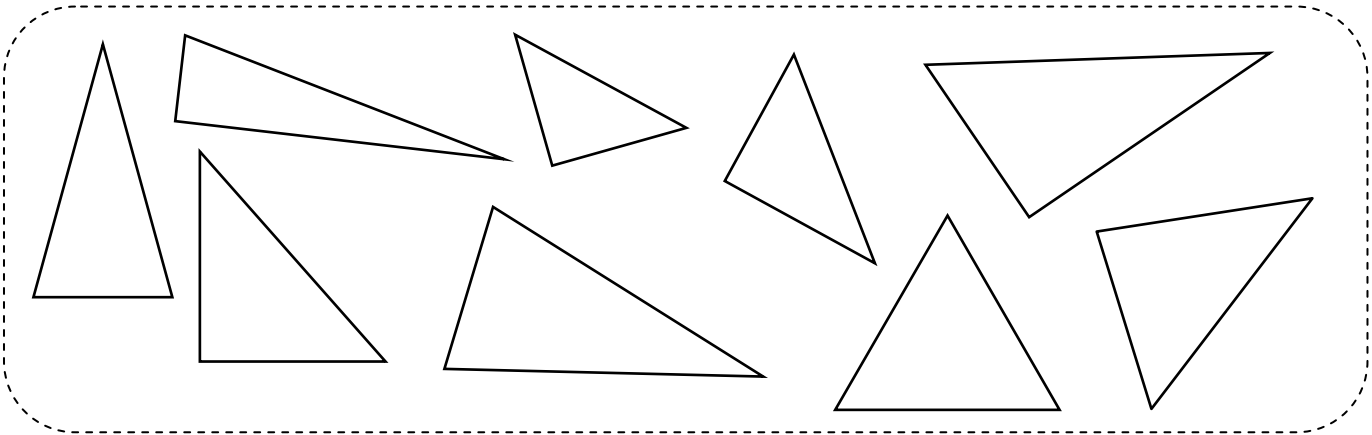

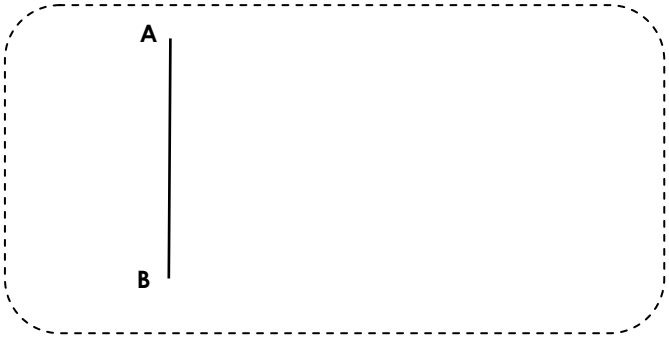

/4 **3** **Colorie les triangles rectangles et marque les angles droits.**

Trace le triangle rectangle ABC

/3 **4** **Construction : Trace un triangle quelconque EFG dont un côté mesure 8cm.**

http://www.i-profs.fr

CE2

Nom : .....

Date : .....

- Savoir identifier et tracer des triangles. quelconques, et des triangles rectangles..

Fiche E8

Géométrie

Corrigé

Les triangles rectangles

/20

A	RF	RR	NA

/3 **1** **Complète la légende.**

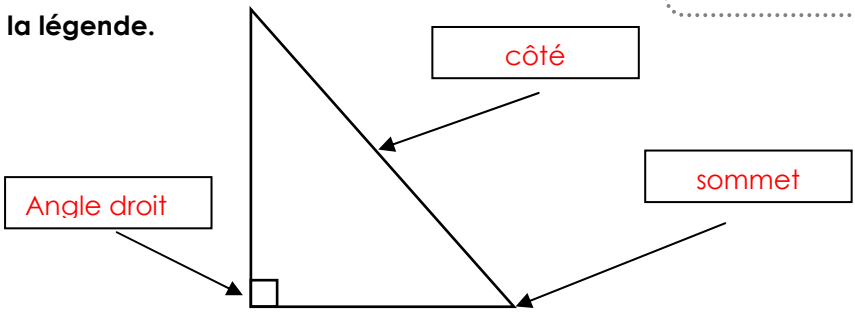

/10 **2** **Colorie les triangles rectangles et marque les angles droits**

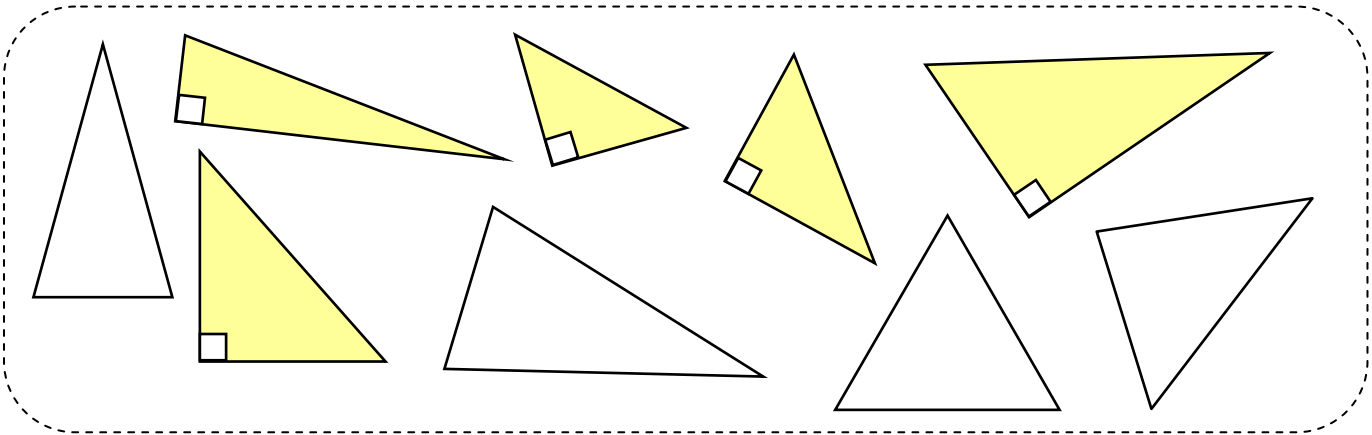

/4 **3** **Colorie les triangles rectangles et marque les angles droits.**

Trace le triangle rectangle ABC et marque l'angle droit

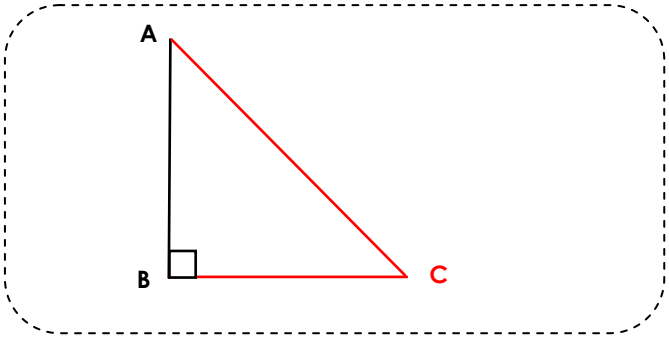

/3 **4** **Construction : Trace un triangle quelconque EFG dont un côté mesure 8cm.**

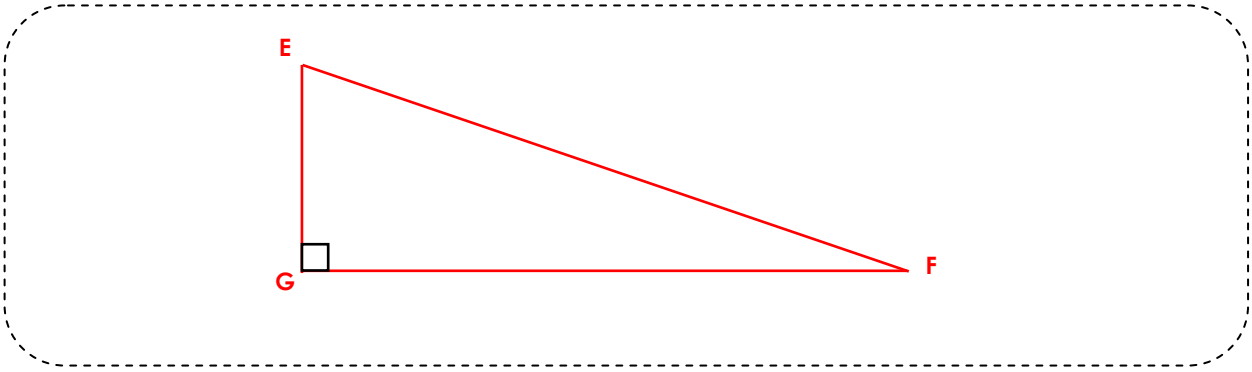

http://www.i-profs.fr